補習校　年長　　さくら・ゆり・ばら

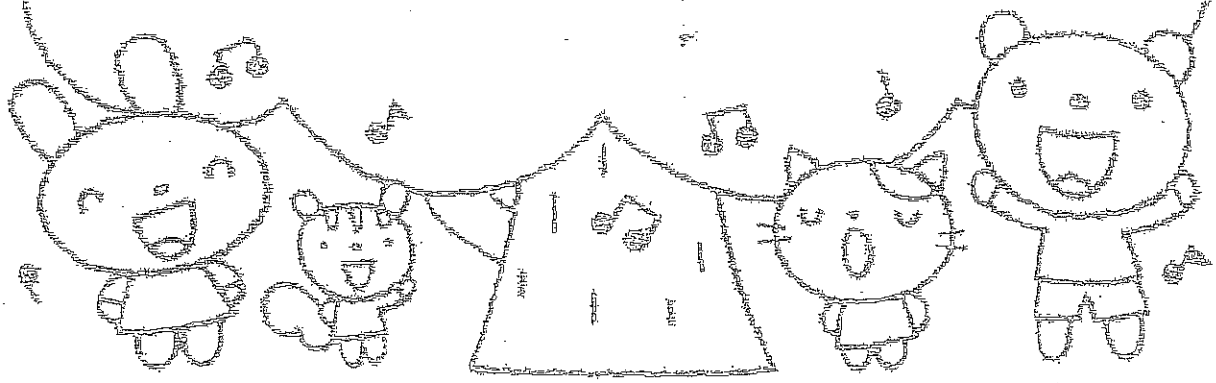

☆本日行ったこと☆

11がつ 7にち

ひらがな・・・P73.74.75.76

すうじ・・・P47.48

わーくぶっくのしゅくだい

11がつ 7にち

ひらがな…P.69.70

すうじ…なし

かたかな…なし

※おうちのひとといっしょにおこない、らいしゅうもってきてください。

※できたらはなまるもつけてもらってください！！

| がつ | にち | なまえ | |
|---|---|---|---|

11がつ7にち
しゅくだい

おはじきは いくつに なるかな。

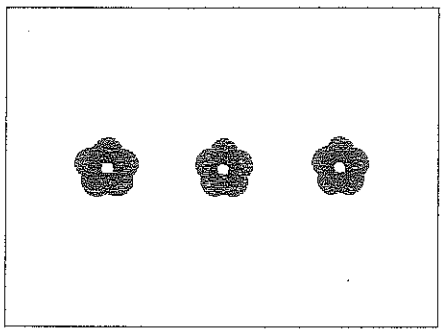
と
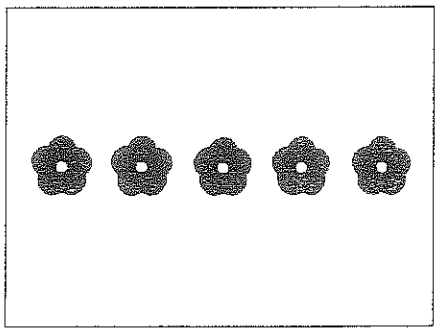
で

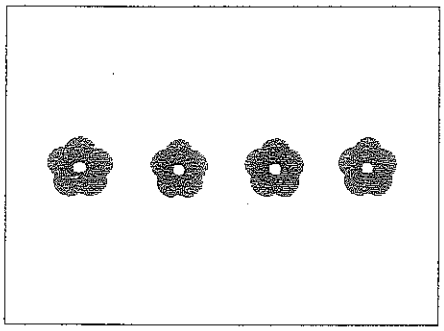
と
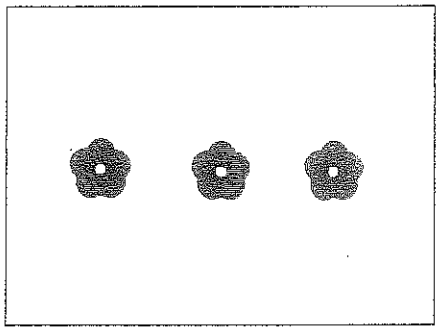
で

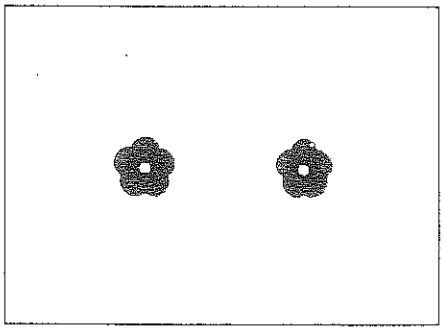
と
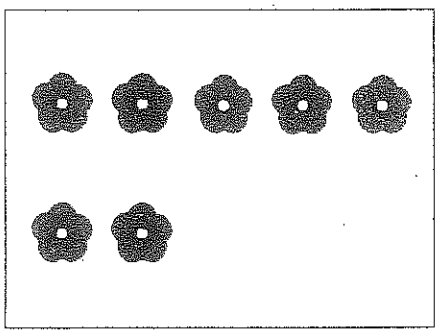
で

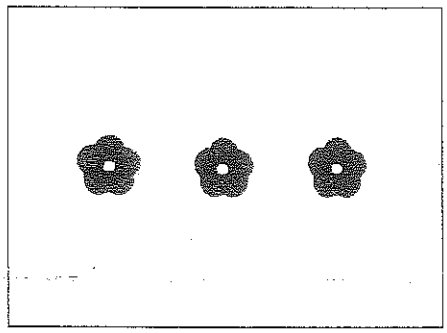
と
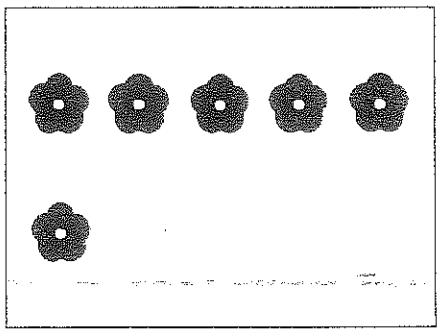
で

11がつ7にち しゅくだい

## かず

□に の かずを かきましょう。
いちばん おおい きに ○を つけましょう。

なまえ

● 10より大きい数をかぞえる…それぞれ、クリの木のいがの数をかぞえて、数を書きます。いちばん数が多い木に○をつけます。答えは左から、14、16、17、二けたの数になります。まず、10をかぞえて、それから残りをかぞえると、かぞえまちがいが少なくなります。

がつ　にち

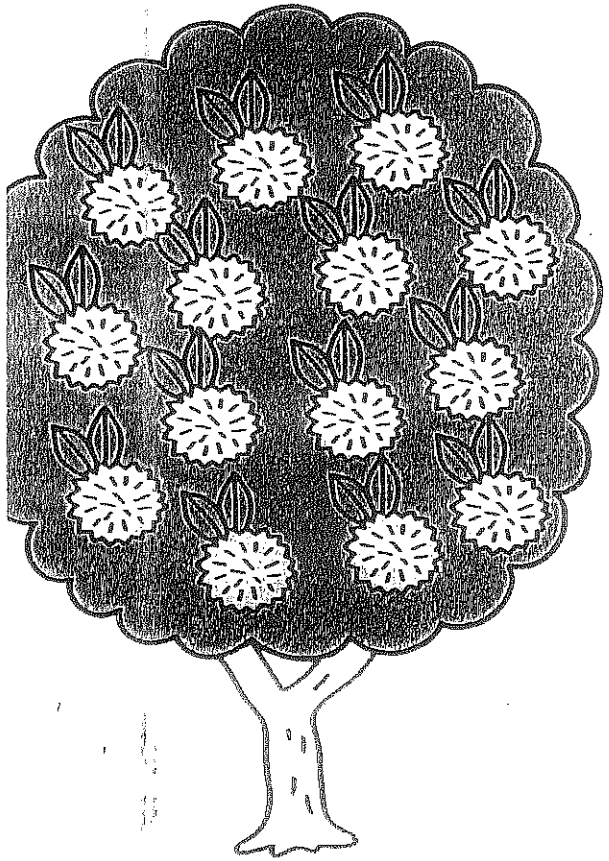

□こ

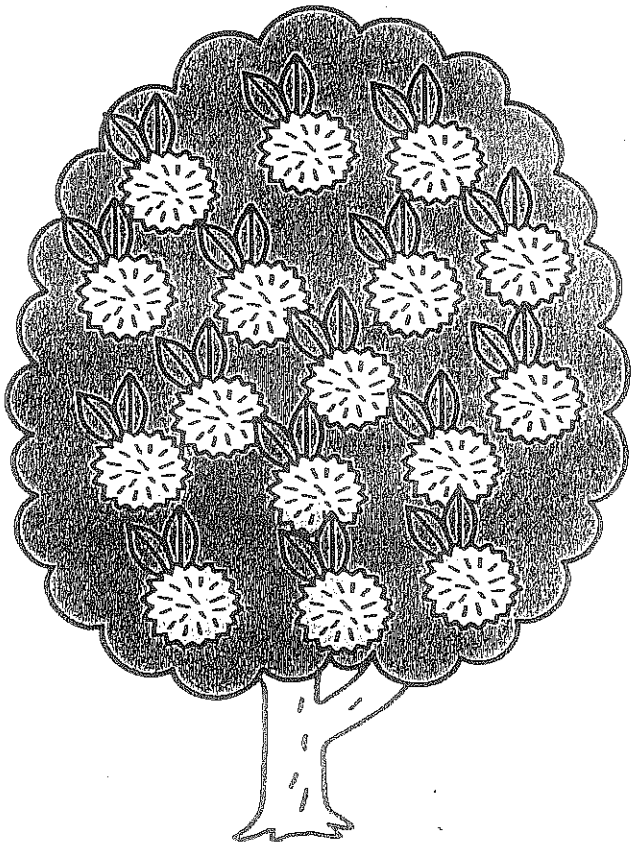

□こ

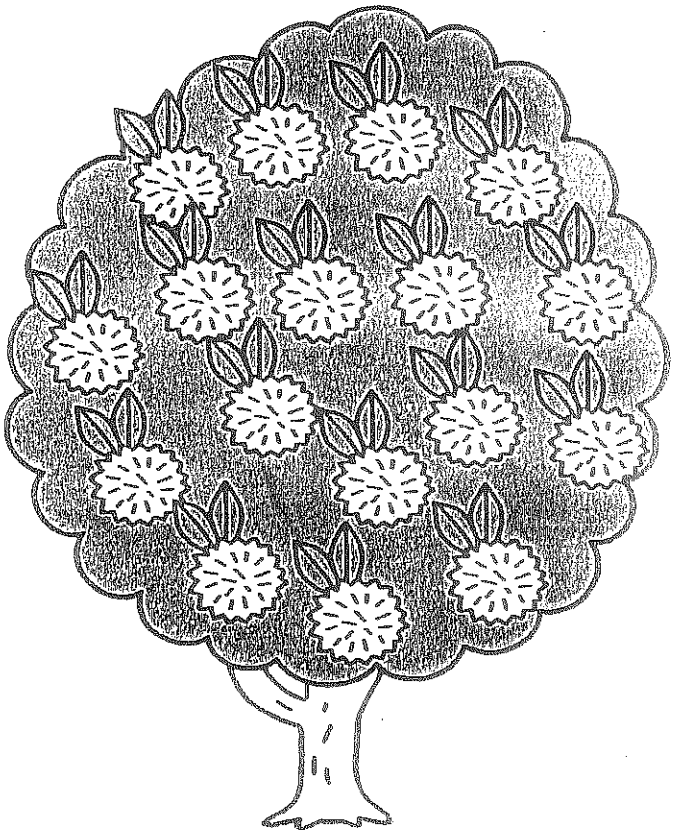

□こ